Läxa 15 Efter avsnitt 4.4

1 Beräkna med huvudräkning.

a) 4,5 / 10 b) $2 \cdot 3 \cdot 9$ c) 10 % av 80 kr

d) $1\,000 \cdot 6{,}2$ e) $\frac{1}{4} = \boxed{?}$ % f) $0{,}7 \cdot 70$

2 Skriv volymerna i liter.

a) 1,4 dm^3 b) 3 dl c) 400 ml d) 1 m^3

3 a) $125 + 12{,}5 + 6{,}75$ b) $1\,400 \cdot 0{,}8$ c) $\frac{85{,}2}{6}$

4 Hur långa sidor får rektangeln om den avbildas i skala

a) 3:1

b) 1:2

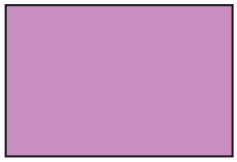

5

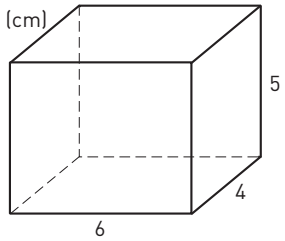

a) Beräkna klossens volym.

b) Klossen ska målas runt om.
Hur stor är den area som ska målas?

6 Om man har aktier i ett företag så får man varje år utdelning, om företaget gått med vinst. Jenny äger 2 000 Ericssonaktier och fick ett år 800 kr i utdelning. Magnus har 2 500 Ericssonaktier. Hur mycket fick han i utdelning?

7 Om $a = 3$ och $b = 4$ vilket värde har då uttrycken

a) $a^2 - b^2$ b) $a^2 \cdot b^2$

Matematikboken Y - s 1-384.indb 343 11-12-20 17.29.35

8

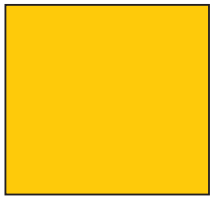

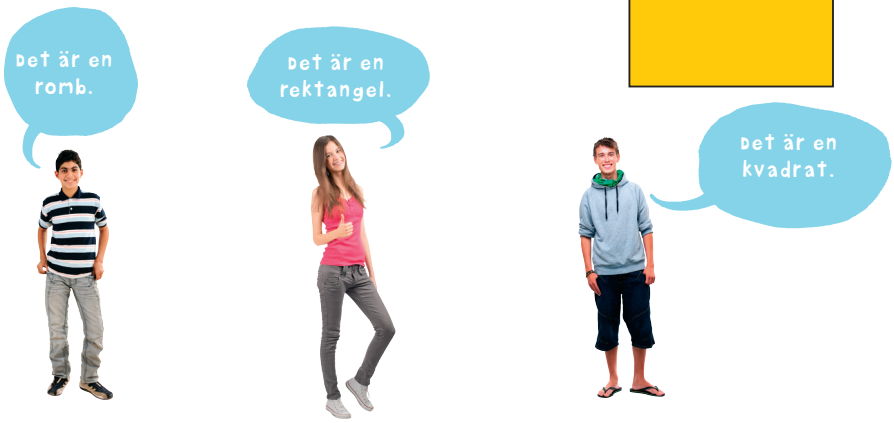

Vem eller vilka har rätt? Förklara hur du tänker.

9 Beräkna värdet av uttrycket $xz - 2xy$ för $x = \frac{1}{3}$, $y = \frac{1}{4}$ och $z = \frac{1}{2}$.

10 Karat är en enhet som visar hur mycket guld som finns i en legering (en blandning av metaller). 1 karat = $\frac{1}{24}$. Ett 18 karats guldarmband innehåller alltså $\frac{18}{24}$ guld.

a) Hur stor andel av armbandet består av andra metaller? Svara med bråk i enklaste form.

b) Ett annat guldsmycke består till $\frac{2}{3}$ av guld. Hur många karat guld är det i det smycket?

11 Priset på en hemmabio sänktes i två omgångar. Först sänktes det med 10 % och sedan med ytterligare 15 %. Priset var från början 29 500 kr. Vad kostade hemmabion efter de båda prissänkningarna? Avrunda till hundratal kronor.

12 Ett av förra seklets värsta oväder, orkanen Gilbert, drabbade området runt Mexikanska golfen hösten 1988. Man mätte upp vindhastigheter på 160 knop. Vad motsvarar det i meter per sekund? Avrunda till heltal.

1 knop = 1,852 km/h

Veckans problem

Ett primtal är ett tal som bara är delbart med 1 och med talet självt. Ett exempel på ett primtal är 11 som ju bara är delbart med 1 och med 11. Tänk dig nu att de 1 000 första udda primtalen multipliceras med varandra. Vilken siffra slutar produkten på?

Y - s 316-363 - La xor.indd 344 11-12-30 12.55.21